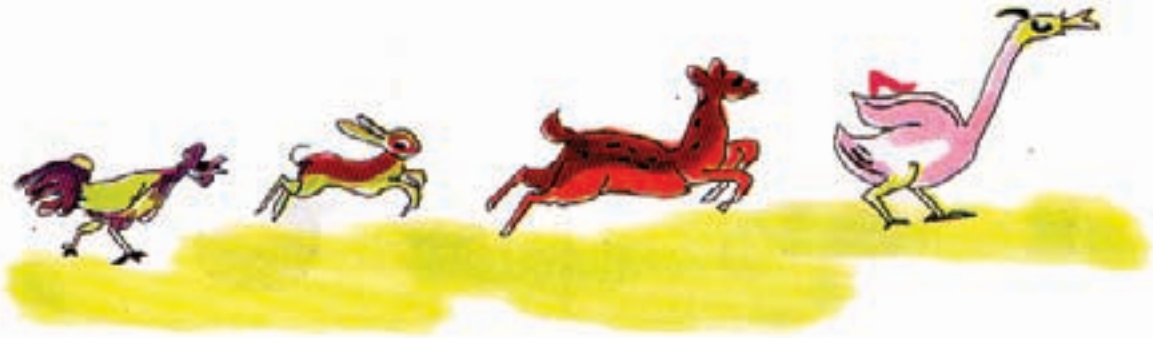

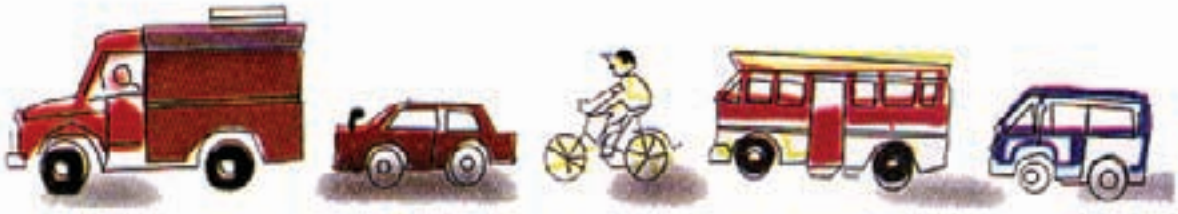

அன்னம் எத்தனையாவது ?.....

நான்காவது எது ?.....

இரண்டாவது வாகனத்திற்கு ✓ அடையாளம் இடுங்கள்.

நான்காவது வாகனத்திற்கு X அடையாளம் இடுங்கள்.

மிகச் சிறிய உருவின் கீழ்க் கோடு வரையுங்கள்.

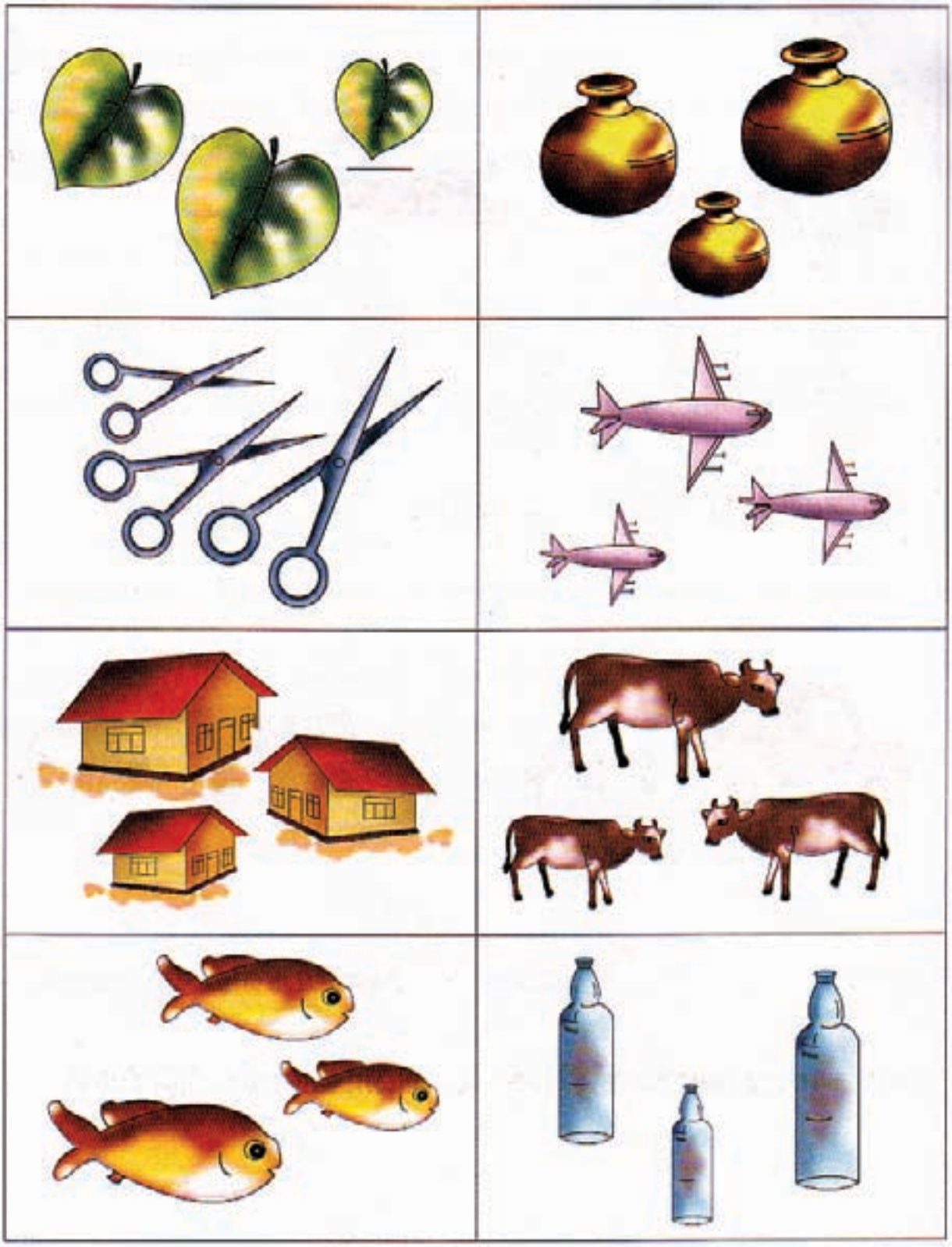

மிகப் பெரிய உருவின் கீழ்க் கோடு வரையுங்கள்.

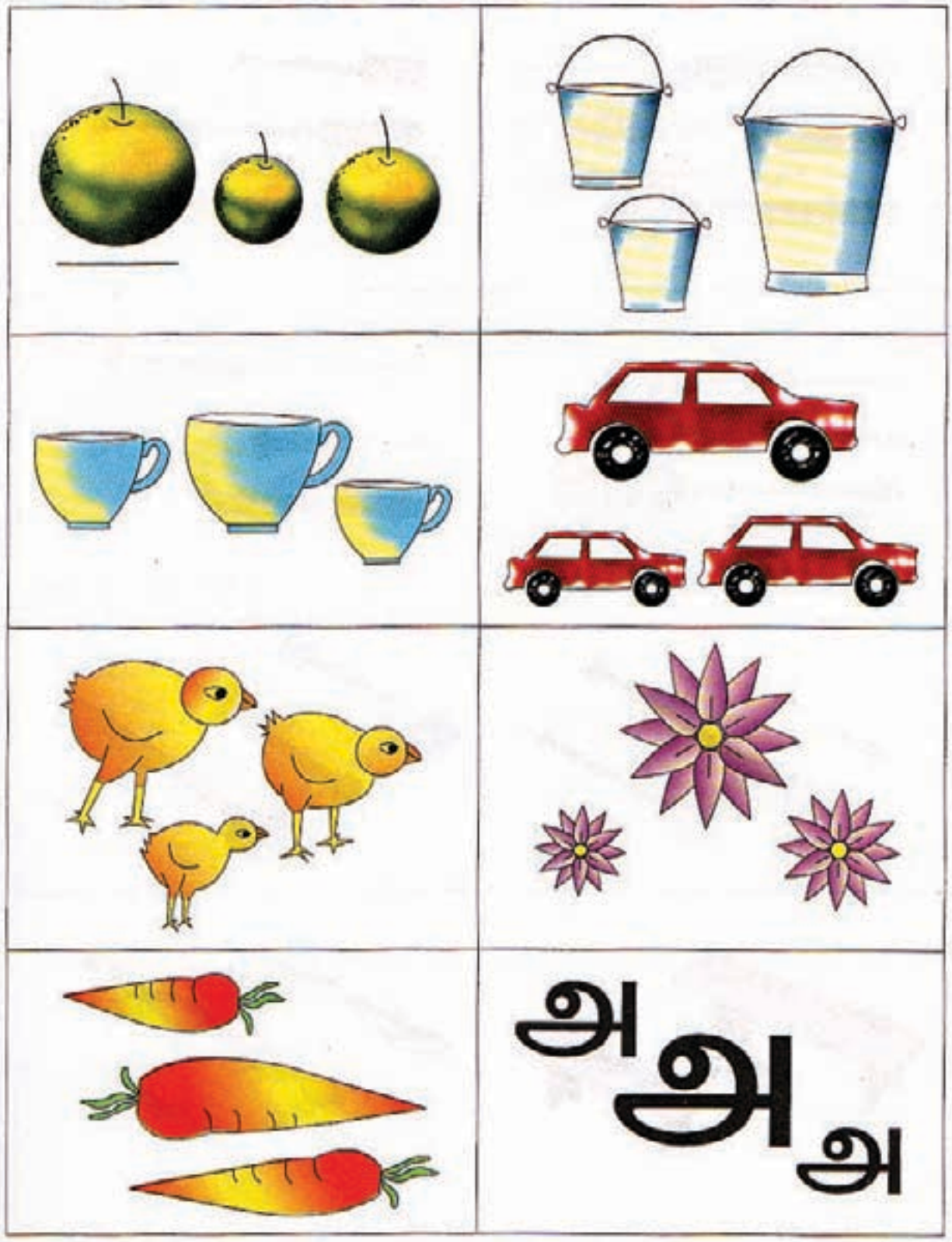

மிக நீண்ட உருவிற்கு ✓ இடுங்கள்.

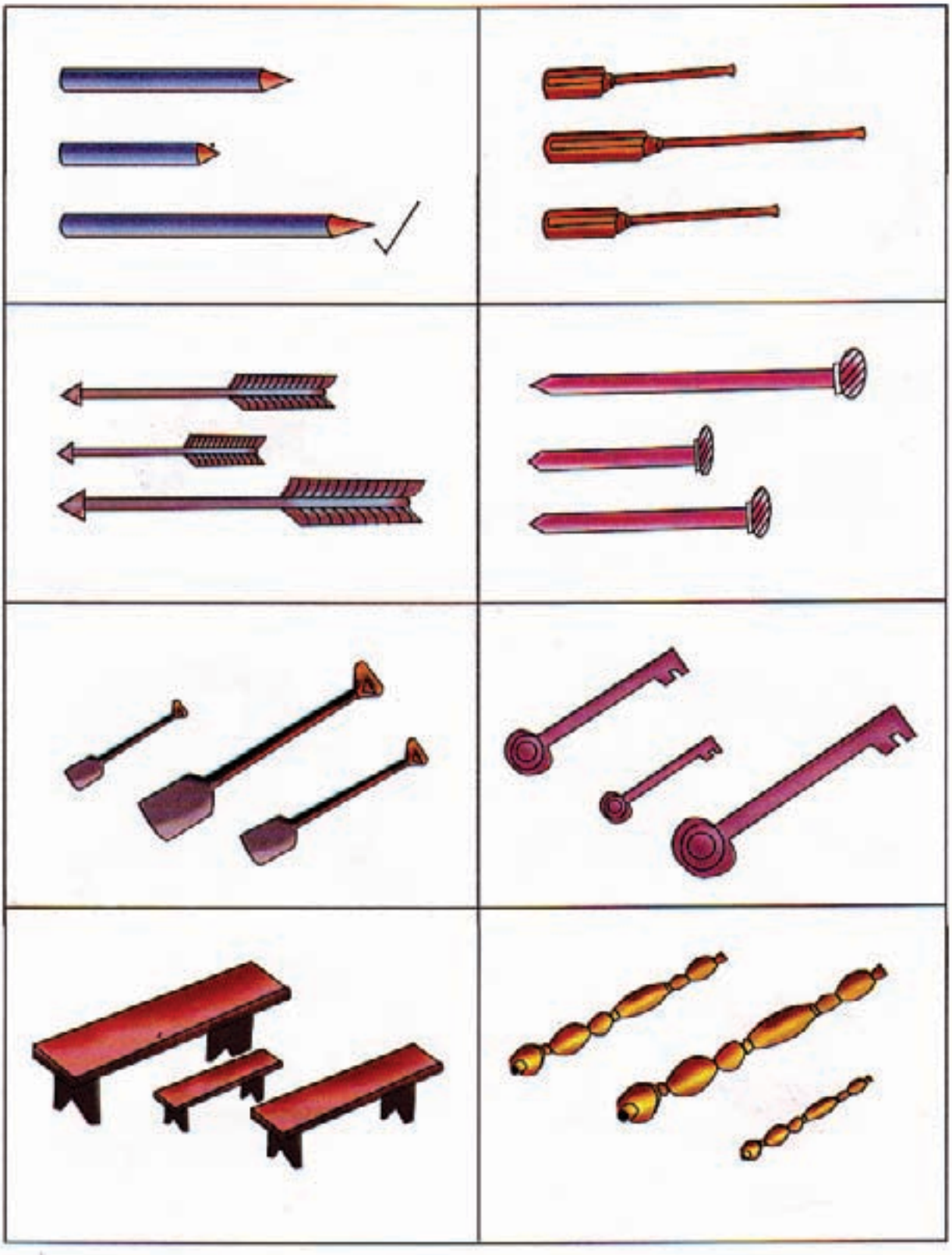

மிகக் குறுகிய உருவிற்கு ✓ இடுங்கள்.

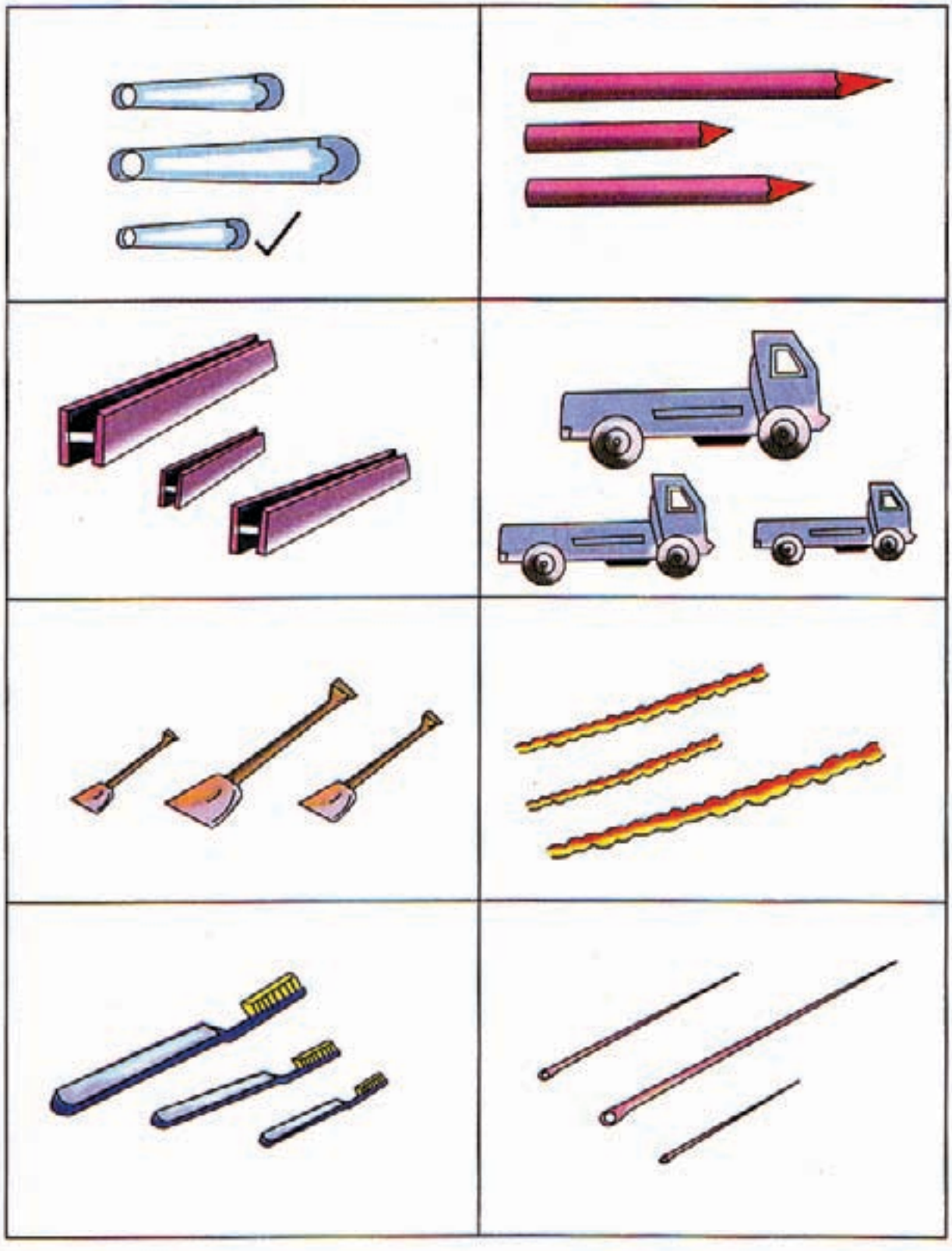

மிக உயரமான உருவை நிறந் தீட்டுங்கள்.

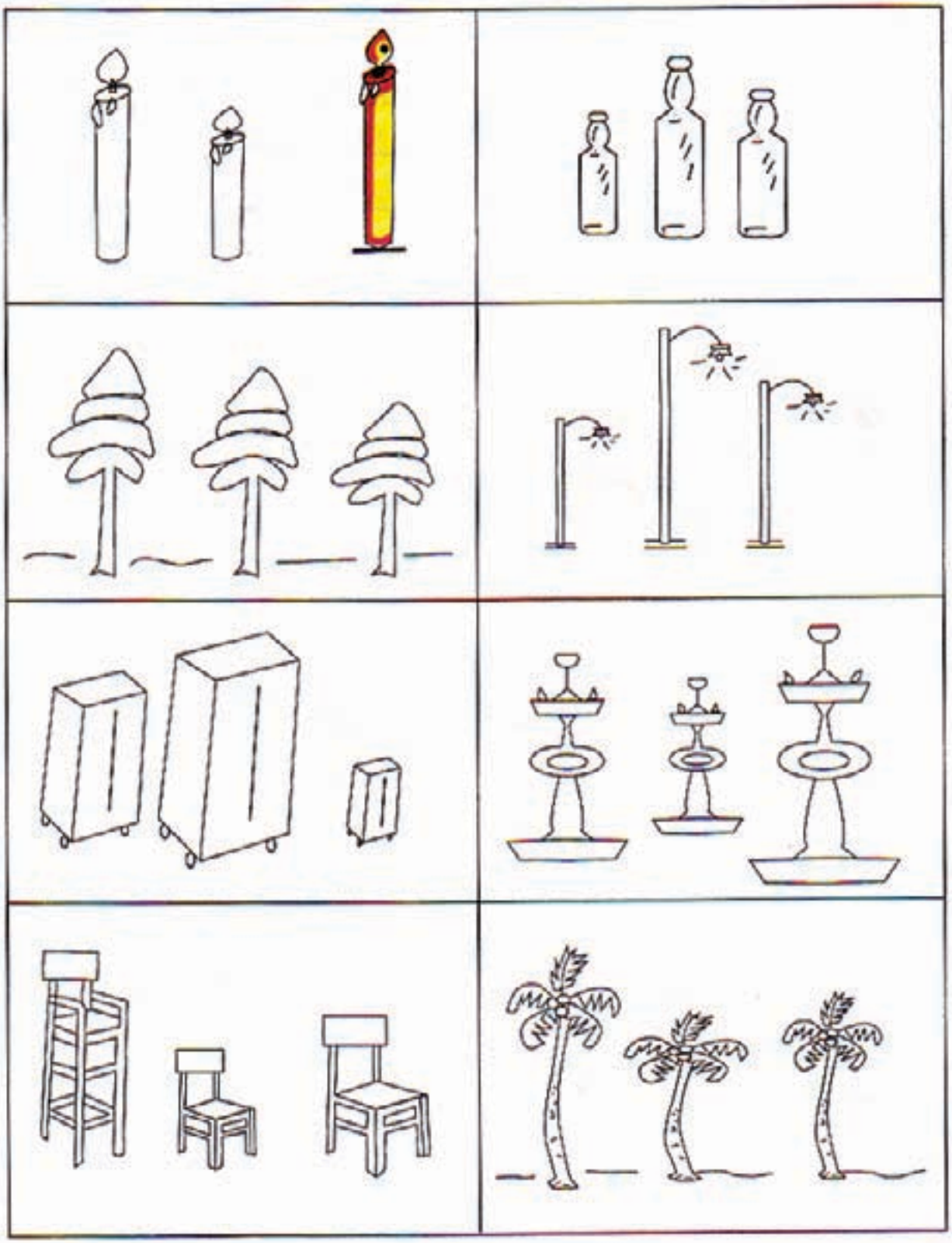

மிகக் கட்டையான உருவை நிறந் தீட்டுங்கள்.

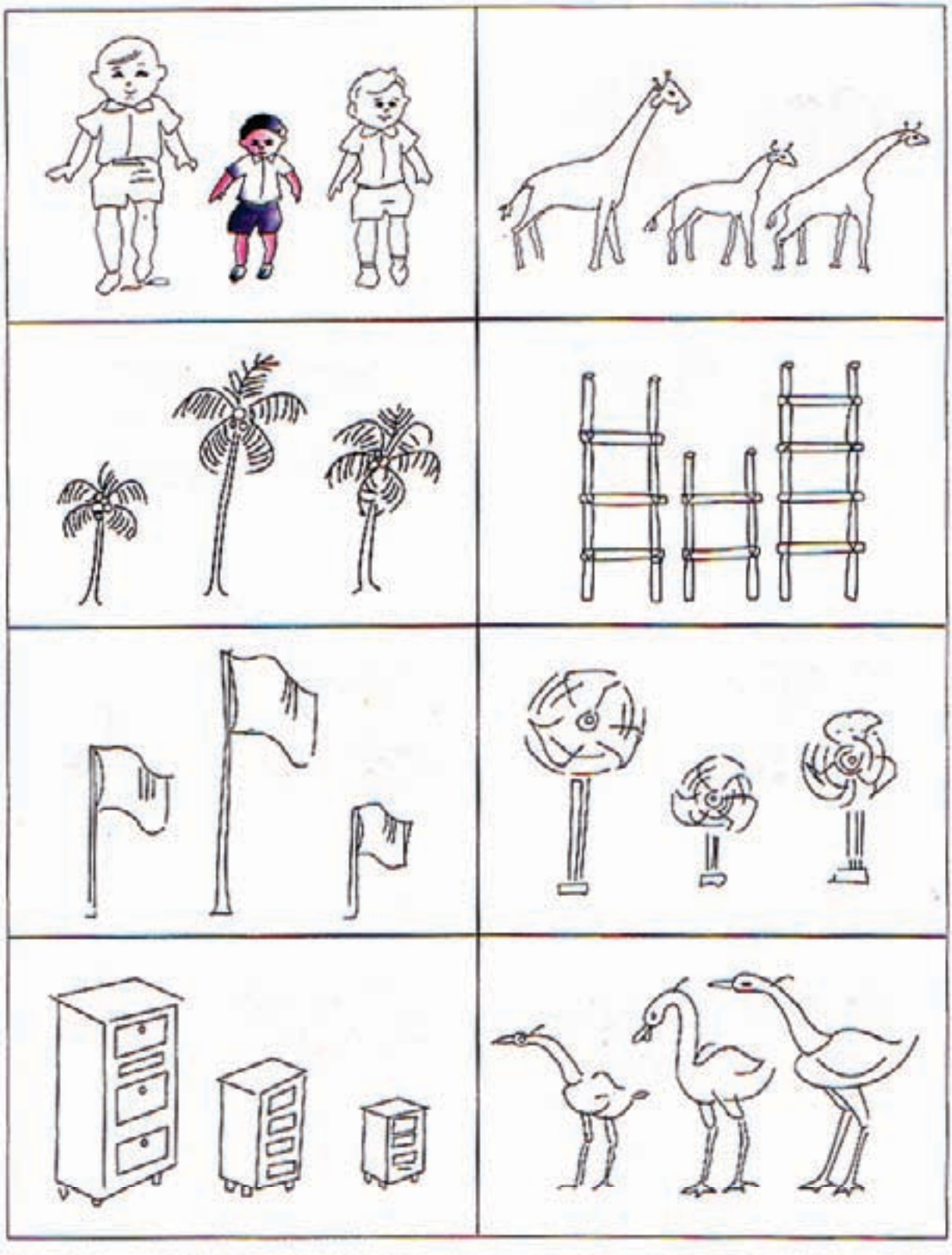

மொத்தமாக எத்தனை?

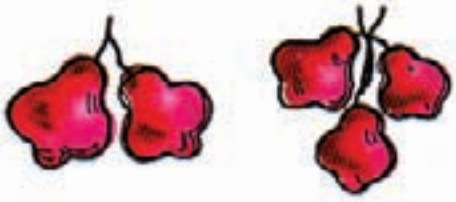

2 3

மொத்தமாக 5 .....

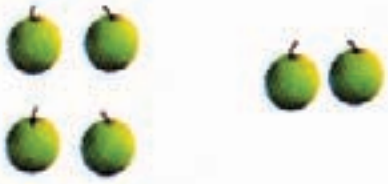

4 2

மொத்தமாக 6 .....

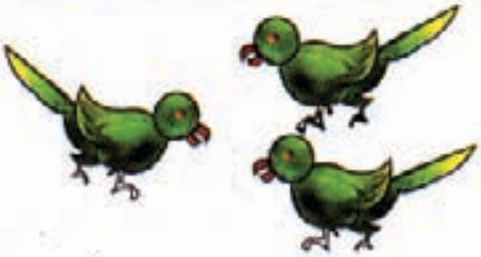

1 2

மொத்தமாக .....

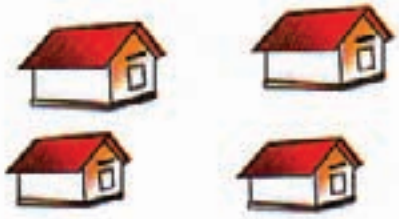

2 2

மொத்தமாக .....

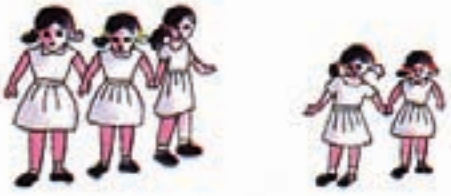

3 2

மொத்தமாக .....

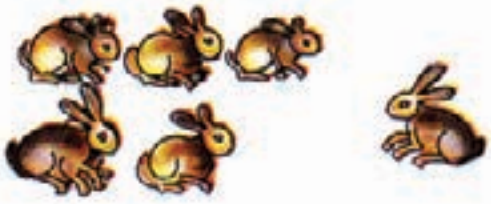

5 1

மொத்தமாக .....

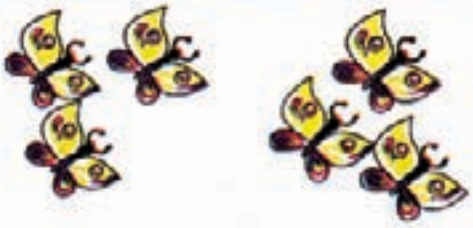

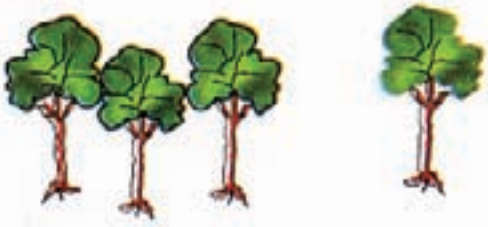

3 3

மொத்தமாக .....

3 1

மொத்தமாக .....

ஏழு

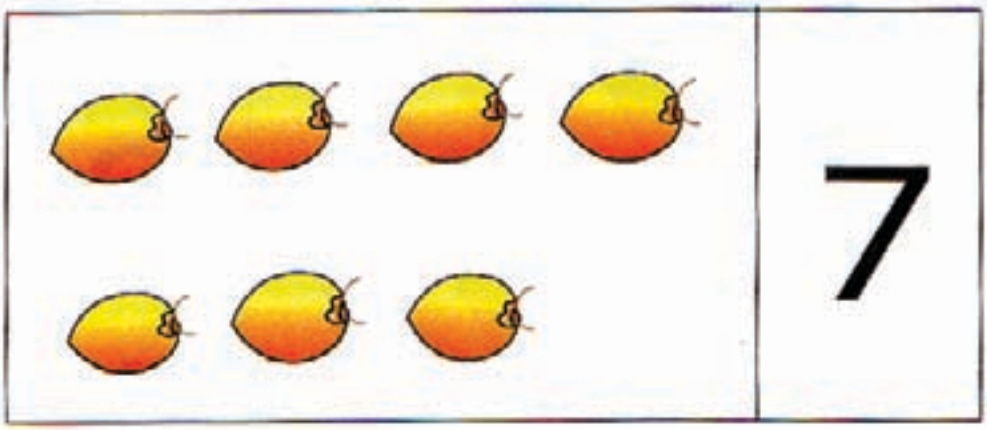

எழுதுங்கள்.

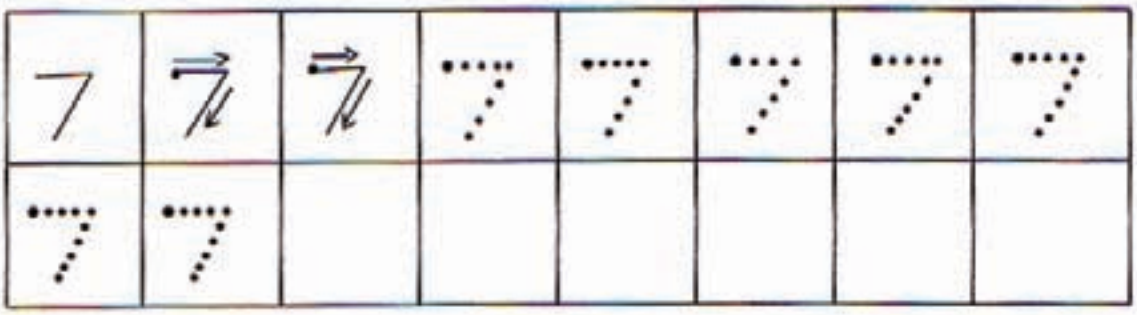

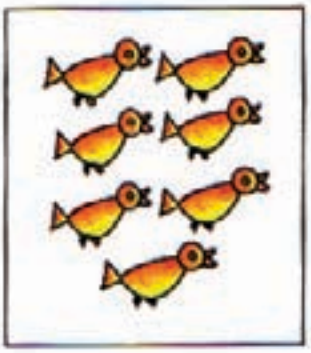

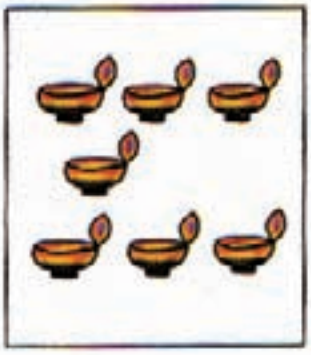

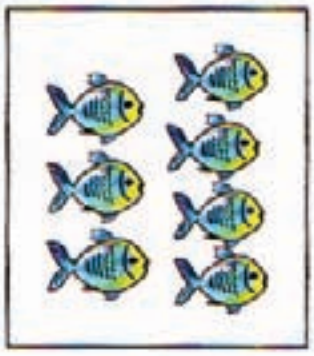

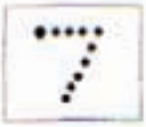

எட்டு

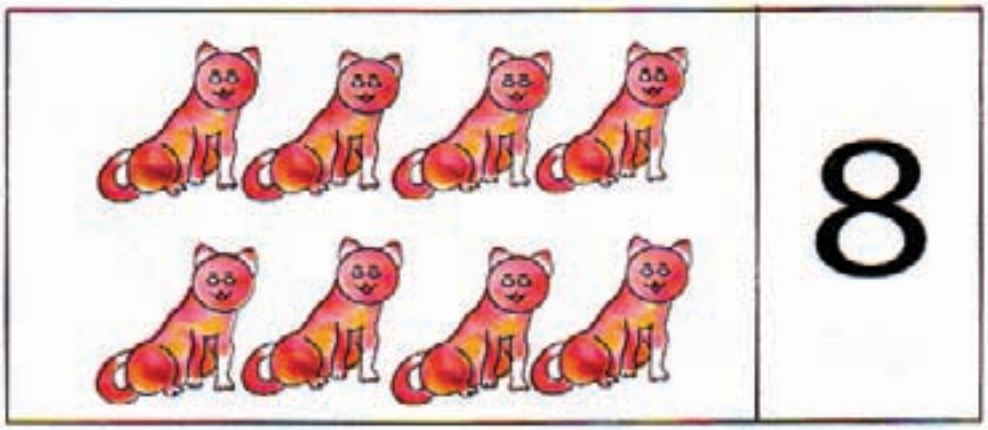

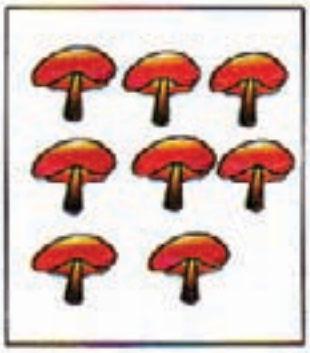

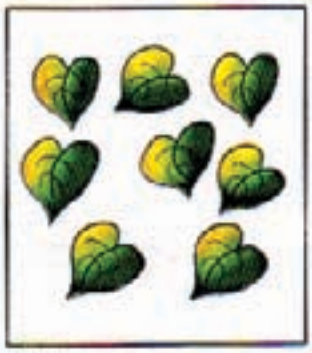

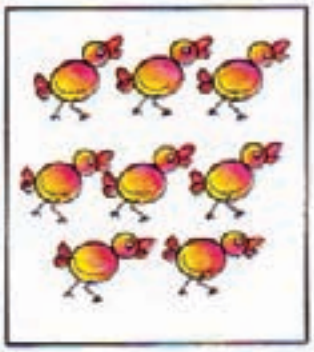

எழுதுங்கள்.

8	8	8	8	8	8	8	8
8	8	8	8				

8